Risposta in frequenza e filtri

www.die.ing.unibo.it/pers/mastri/didattica.htm
(versione del 25-7-2018)

Direttiva .AC

- L'analisi nel dominio della frequenza è attivata mediante la direttiva **.AC** che ha la forma seguente:

  .AC *tipo n-punti fmin fmax*

  dove

  - *tipo* può essere
    lin = variazione lineare
    oct = variazione per ottave
    dec = variazioni per decadi
  - *n-punti* indica il numero totale di punti nel caso di variazione lineare oppure il numero di punti per ottava o per decade
  - *fmin* e *fmax* sono le frequenze minima e massima

- In LTspice è possibile utilizzare anche la forma:

  .AC list *elenco frequenze*

Direttiva .AC

- Prima di eseguire l'analisi nel dominio della frequenza il programma esegue automaticamente un'analisi del punto di lavoro in continua (.op)
  - Se nel circuito sono presenti sia generatori sinusoidali sia generatori in continua, l'analisi in continua viene eseguita azzerando i generatori sinusoidali e l'analisi nel dominio della frequenza è eseguita azzerando i generatori in continua
  - Se sono presenti componenti non lineari, per eseguire l'analisi nel dominio della frequenza il circuito viene linearizzato nell'intorno del punto di lavoro
  - I risultati dell'analisi sono significativi se l'approssimazione lineare è accettabile (cioè in **regime di piccoli segnali**)

Generatori sinusoidali

- Per assegnare i valori a generatori di tensione o di corrente sinusoidali, occorre
  - selezionare il pulsante *advanced* nella finestra di dialogo che compare cliccando sul simbolo del componente
  - inserire i valore dell'ampiezza (in volt o ampere) e della fase (in gradi) nelle caselle *AC Amplitude* e *AC Phase*
  - si può omettere la fase se il suo valore è zero
- E' possibile assegnare allo stesso generatore sia un valore in continua (utilizzato per l'analisi del punto di lavoro) sia un valore in alternata (usato per l'analisi nel dominio della frequenza)
- Spesso l'analisi nel dominio della viene utilizzata per la determinazione di funzioni di rete
  - In questo caso normalmente ai generatori si assegna ampiezza unitaria e fase nulla

Visualizzazione dei risultati di un'analisi in frequenza

- In LTspice sono disponibili tre modalità per visualizzare grandezze complesse
  - **Diagrammi di Bode**: vengono visualizzati il modulo e la fase
    - per il modulo sono disponibili tre opzioni
      - valori in dB
      - valori in scala lineare
      - valori in scala logaritmica
  - **Diagrammi cartesiani**: vengono visualizzate la parte reale e la parte immaginaria
  - **Diagrammi di Nyquist:** viene riportata la parte reale sull'asse delle ascisse e la parte immaginaria sull'asse delle ordinate

Visualizzazione dei risultati di un'analisi in frequenza

- Nei diagrammi di Bode la rappresentazione della fase è controllata mediante la casella "*Unravel Branch Wrap*"
  - se la casella non è attivata la fase è rappresentata nell'intervallo tra $-180°$ e $+180°$, quindi in alcuni casi il grafico può risultare discontinuo
  - se la casella è attivata i valori non sono limitati all'intervallo tra $-180°$ e $+180°$
- Nell'analisi in frequenza non è possibile visualizzare direttamente le potenze come nelle analisi in continua o nel dominio del tempo
- E' comunque possibile ottenere i grafici delle potenze scrivendone le espressioni
  - Per i numeri complessi sono disponibili le funzioni
    - Re(x), Im(x): parte reale e immaginaria di x
    - Mag(x), Ph(x): modulo e fase di x
    - conj(x): coniugato di x

Rappresentazione di funzioni di trasferimento mediante generatori dipendenti

- Mediante la keyword "Laplace", è possibile assegnare ai componenti
  - E (generatore di tensione pilotato in tensione)
  - G (generatore di corrente pilotato in tensione)

  una funzione di trasferimento che viene utilizzata per determinare tensione o la corrente alla porta 2 in funzione della tensione applicata alla porta 1
- La f.d.t. deve essere espressa mediante la variabile s e viene assegnata al posto del parametro di trasferimento del generatore
- In un'analisi di tipo AC la variabile s viene sostituita da $j\omega = 2\pi f$

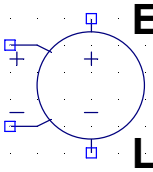

Esempio

$$H(s) = \frac{5 \cdot 10^{-2} s \cdot (1 + 4 \cdot 10^{-6} s)}{(1 + 10^{-2} s)(1 + 10^{-5} s)^2}$$

Laplace 5e-2*s * (1+4e-6*s) / ((1+0.01*s) * (1+1e-5*s)2)**

01-Bode1.asc

Diagrammi di Bode di funzioni elementari - Poli e zeri reali

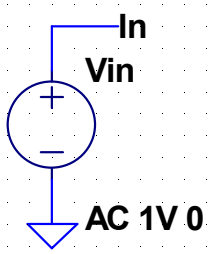

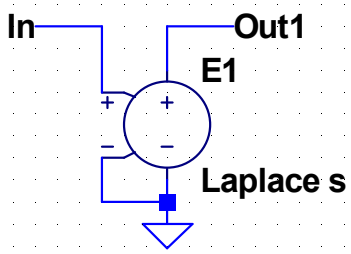

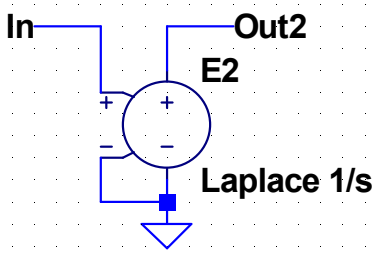

.param w0 = 2*pi*1kHz

.ac dec 100 1Hz 1MegHz

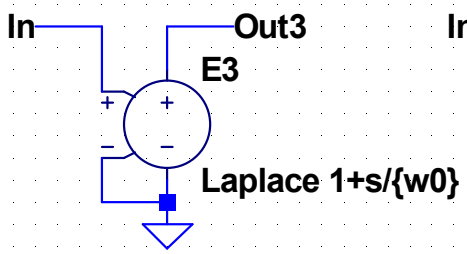

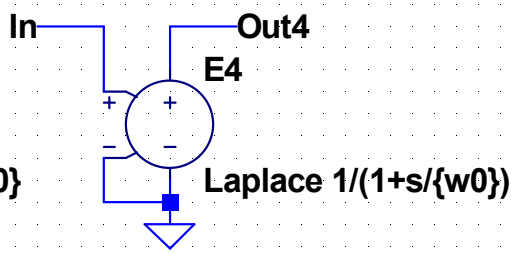

02-Bode2.asc

Diagrammi di Bode di funzioni elementari - Poli e zeri complessi coniugati

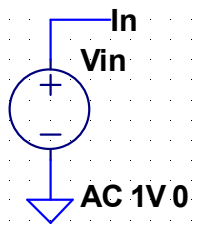

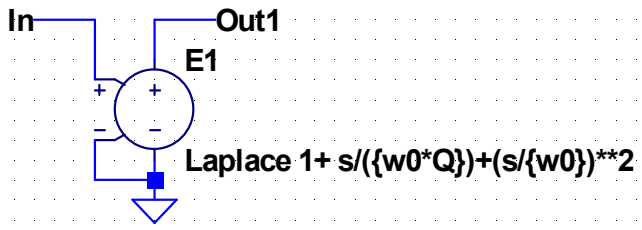

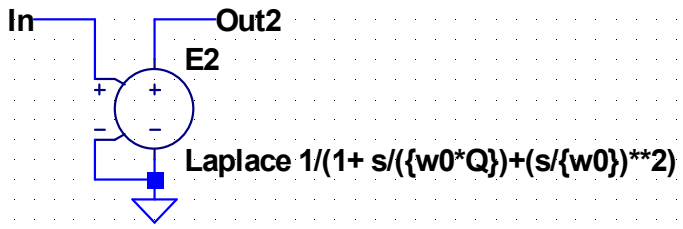

.param w0 = 2*pi*1kHz
.step param Q list 0.5 0.707 1 2 5 10
.ac dec 100 10Hz 100kHz

03-F1.asc

F.d.T. di filtri del primo ordine

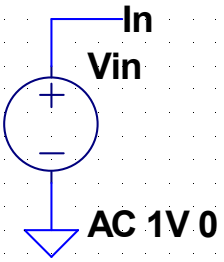

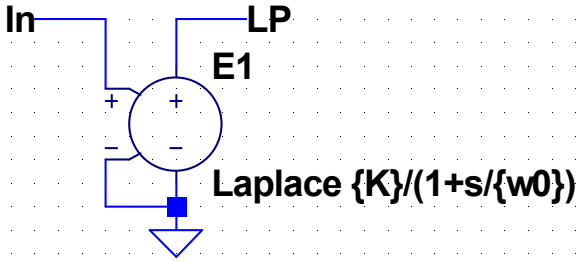

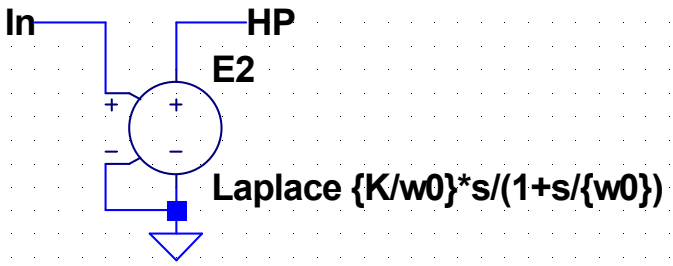

.param k = 2 w0 = 2*pi*1kHz

.ac dec 100 10Hz 100kHz

04-F2.asc

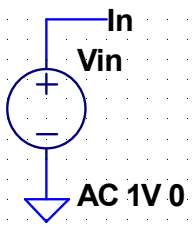

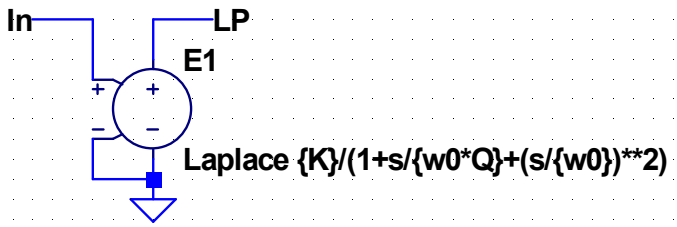

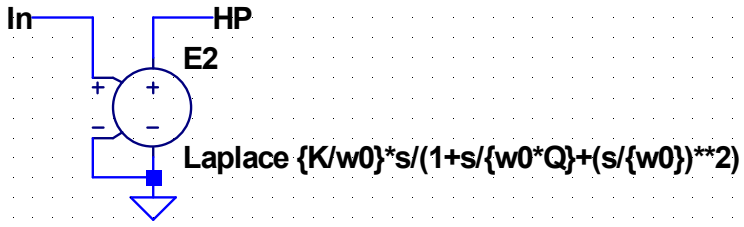

F.d.T. di filtri passa basso e passa alto del secondo ordine

.param k = 2 w0 = 2*pi*1kHz

.step param Q list 0.707 2 5 10

.ac dec 100 10Hz 100kHz

05-F2.asc

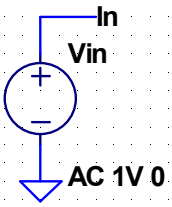

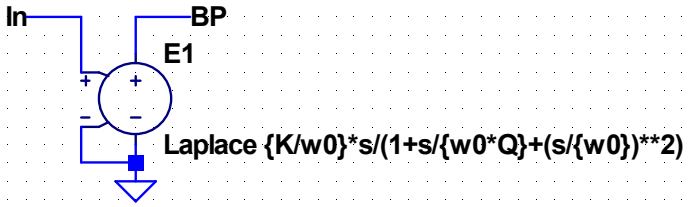

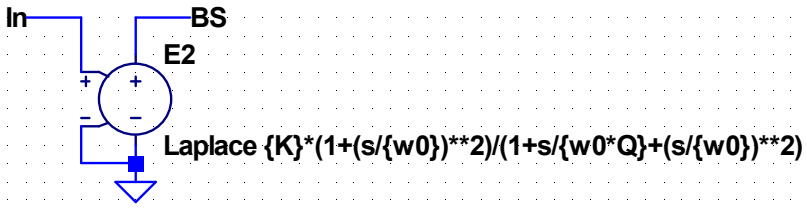

F.d.T. di filtri passa banda ed elimina banda del secondo ordine

.param k = 2 w0 = 2*pi*1kHz

.step param Q list 0.707 2 5 10

.ac dec 100 10Hz 100kHz

06-LP1-RC.asc

Filtro passa-basso del 1° ordine RC

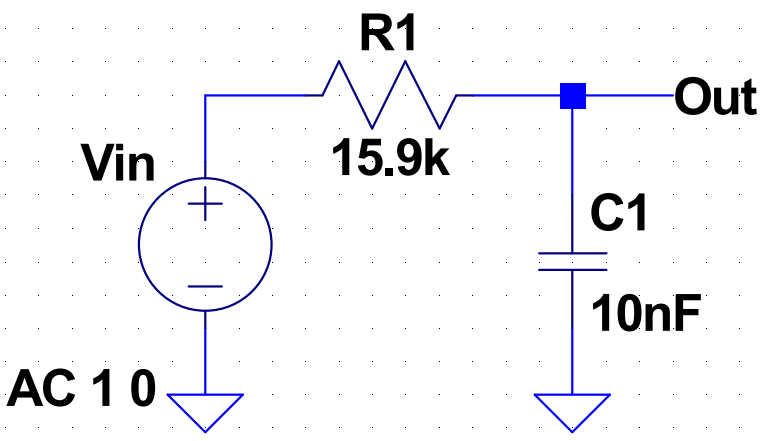

.ac dec 100 1Hz 100kHz

Frequenza di taglio 1 kHz

07-LP1-RL.asc

Filtro passa-basso del 1° ordine RL

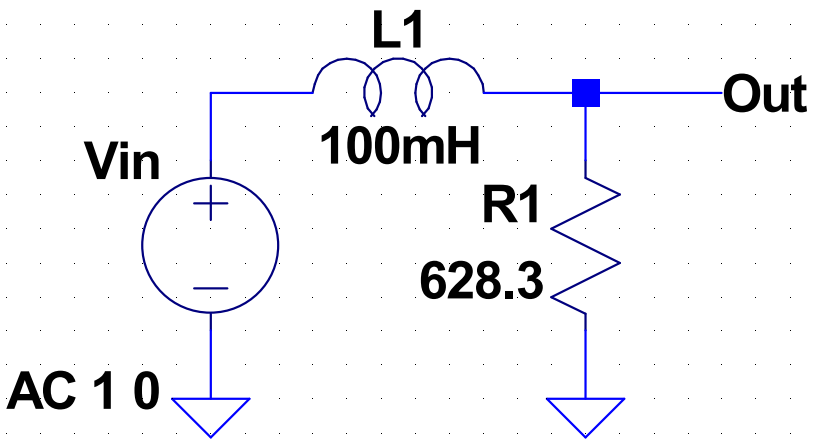

.ac dec 100 1Hz 100kHz

Frequenza di taglio 1 kHz

08-HP1-RC.asc

Filtro passa-alto del 1° ordine RC

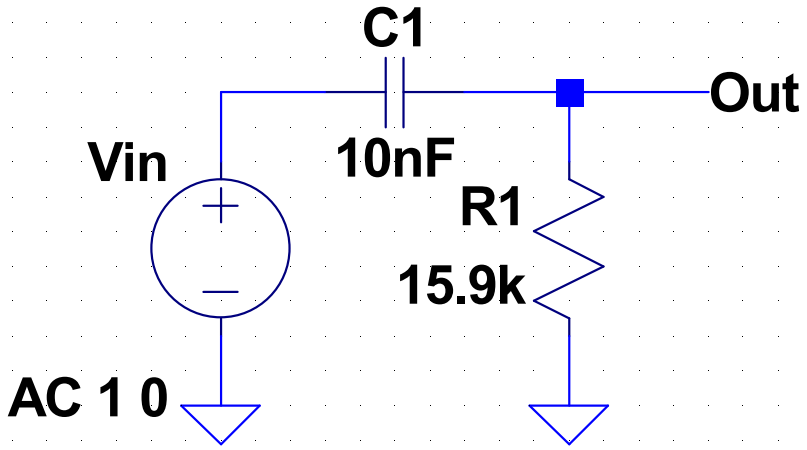

.ac dec 100 1Hz 100kHz

Frequenza di taglio 1 kHz

09-HP1-RL.asc

Filtro passa-alto del 1° ordine RC

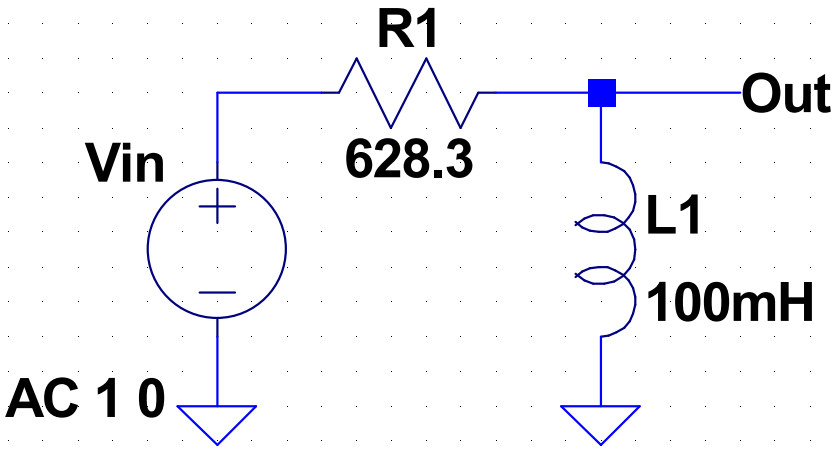

.ac dec 100 1Hz 100kHz

Frequenza di taglio 1 kHz

Esempi di filtri del secondo ordine

- Per i 4 filtri derivati dal circuito risonante RLC serie valgono le relazioni

$$\omega_0 = \frac{1}{\sqrt{LC}} \qquad \Rightarrow \qquad f_0 = \frac{1}{2\pi\sqrt{LC}}$$

$$Q = \frac{1}{R}\sqrt{\frac{L}{C}} = \frac{\omega_0 L}{R}$$

- Negli esempi si assumerà $L = 10\text{mH}$, $C = 100\ \text{nF}$ che corrisponde a $f_0 \cong 5\ \text{kHz}$
- Le analisi verranno eseguite al variare del fattore di merito, che in questo caso verrà fissato ponendo

$$R = \frac{1}{Q}\sqrt{\frac{L}{C}}$$

10-LP2.asc

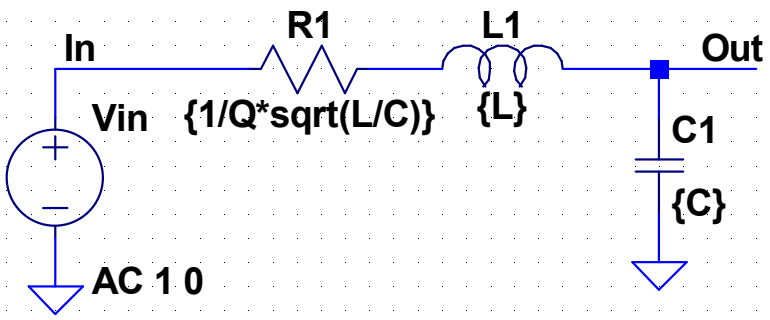

Filtro passa-basso del 2° ordine

Analisi per diversi valori del fattore di merito

.param L=10mH C=100nF

.step param Q list 0.5 0.707 1 2 5 10

.ac dec 100 1Hz 1MegHz

Frequenza di taglio 5.033 kHz

11-HP2.asc

Filtro passa-alto del 2° ordine

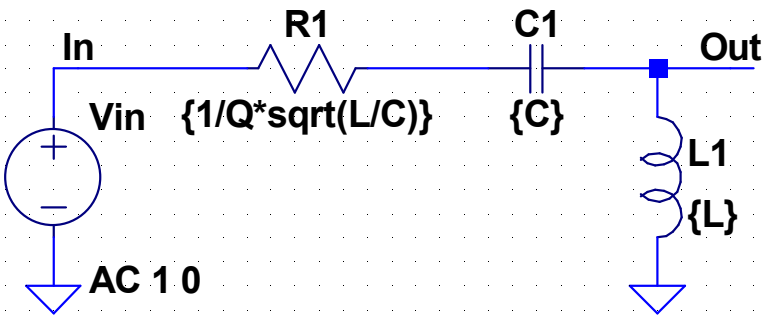

Analisi per diversi valori del fattore di merito

.param L=10mH C=100nF

.step param Q list 0.5 0.707 1 2 5 10

.ac dec 100 1Hz 1MegHz

Frequenza di taglio 5.033 kHz

12-BP2.asc

Filtro passa-banda del 2° ordine

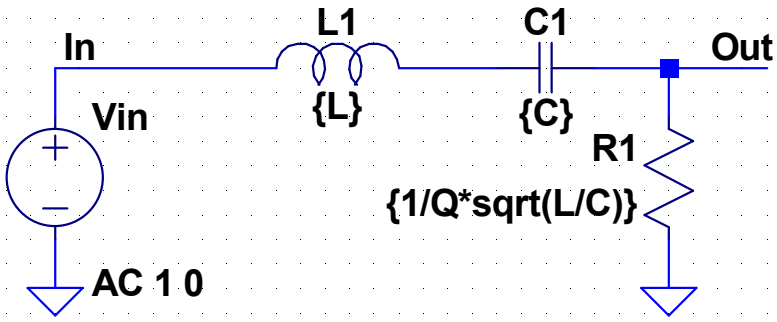

Analisi per diversi valori del fattore di merito

.param L=10mH C=100nF

.step param Q list 0.5 0.707 1 2 5 10

.ac dec 100 1Hz 1MegHz

Frequenza di taglio 5.033 kHz

13-

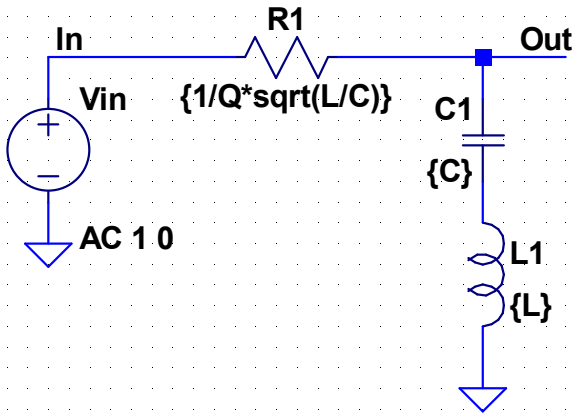

SB2.asc

Filtro elimina-banda del 2° ordine

Analisi per diversi valori del fattore di merito

.param L=10mH C=100nF

.step param Q list 0.5 0.707 1 2 5 10

.ac dec 100 1kHz 100kHz

Frequenza di taglio 5.033 kHz

Esempio – Filtro crossover

- Normalmente gli altoparlanti non sono in grado di riprodurre in modo ottimale tutte le frequenze dello spettro udibile (20 Hz - 20 kHz)
- Per questo motivo nei diffusori acustici si utilizzano più altoparlanti, ciascuno dei quali viene utilizzato solo per riprodurre una determinata banda di frequenze
- A ciascun altoparlante vengono inviate solo le componenti spettrali del segnale contenute nella banda di frequenze che deve riprodurre
- Per suddividere le componenti spettrali del segnale audio nelle bande destinate ai singoli altoparlanti si fa uso di un filtro ripartitore (detto filtro di crossover)

Esempio – Filtro crossover

- Si considera un sistema a 3 vie, in cui si utilizzano tre altoparlanti:
  - *woofer* per le frequenze basse
  - *midrange* per le frequenze intermedie
  - *tweeter* per le frequenze acute

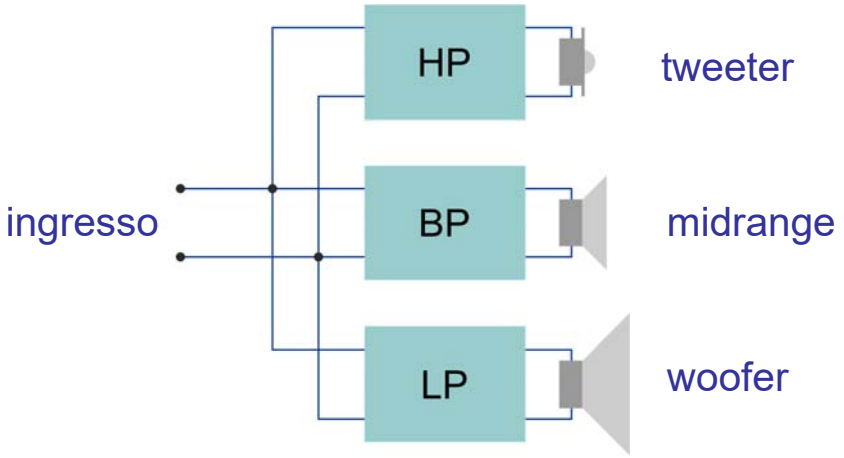

- Per suddividere le componenti armoniche del segnale audio si utilizzano 3 filtri: passa-basso (LP), passa-banda (BP), passa-alto (HP)

Esempio – Filtro crossover

- Si assume, per semplicità, che l'impedenza degli altoparlanti sia puramente resistiva e valga $8\ \Omega$
- Bande degli altoparlanti
  - woofer: 20-500 Hz
  - midrange: 500-5000 Hz
  - tweeter: 5000-20000 Hz
- Filtri utilizzati
  - LP: filtro RL del 1° ordine con frequenza di taglio $f_L = 500$ Hz
  - HP: filtro RC del 1° ordine con frequenza di taglio $f_H = 5000$ Hz
  - BP: filtro RLC serie del 2° ordine con frequenze di taglio $f_L = 500$ Hz e $f_H = 5000$ Hz
- Per il filtro BP si ha:

$$f_0 = \sqrt{f_L f_H} = 1.581\,\text{Hz} \qquad Q = \frac{f_0}{f_H - f_L} = 0.351$$

- Per i tre filtri R è la resistenza degli altoparlanti

Esempio – Filtro crossover

- Dimensionamento del filtro passa-basso

$$f_L = \frac{\omega_{0LP}}{2\pi} = \frac{1}{2\pi L_1/R} \quad \Rightarrow \quad L_1 = \frac{\omega_{0LP}}{2\pi} = \frac{R}{2\pi f_L} = 2.55\,\text{mH}$$

- Dimensionamento del filtro passa-banda

$$\omega_{0BP} = 2\pi\sqrt{f_L f_H} = \frac{1}{\sqrt{L_2 C_2}}$$

$$2\pi(f_H - f_L) = \frac{\omega_{0BP}}{Q} = \frac{R}{L_2}$$

$$\Rightarrow \quad L_2 = \frac{R}{2\pi(f_H - f_L)} = 283\,\mu\text{H}$$

$$C_2 = \frac{f_H - f_L}{2\pi f_L f_H R} = 35.8\,\mu\text{F}$$

- Dimensionamento del filtro passa-alto

$$f_H = \frac{\omega_{0HP}}{2\pi} = \frac{1}{2\pi R C_3} \quad \Rightarrow \quad C_3 = \frac{1}{2\pi f_H R} = 3.98\,\mu\text{F}$$

14-

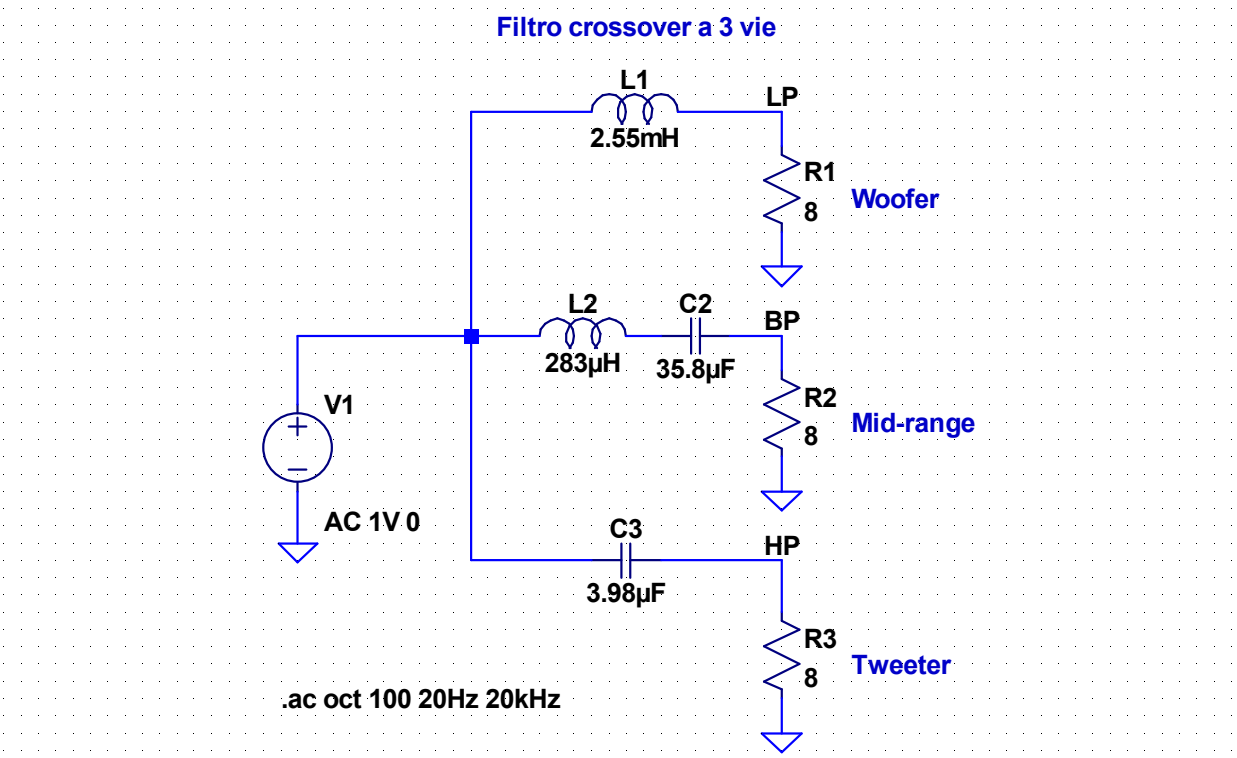

crossover.asc